培智学校义务教育实验教科书《生活数学》
五年级下册第一单元

1

两位数与一位数的比较

南安市特殊教育学校　吕美萍

回顾旧知

一位数？　　两位数？

$>$　$<$　$=$

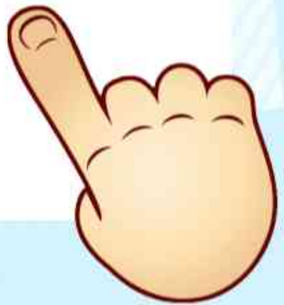

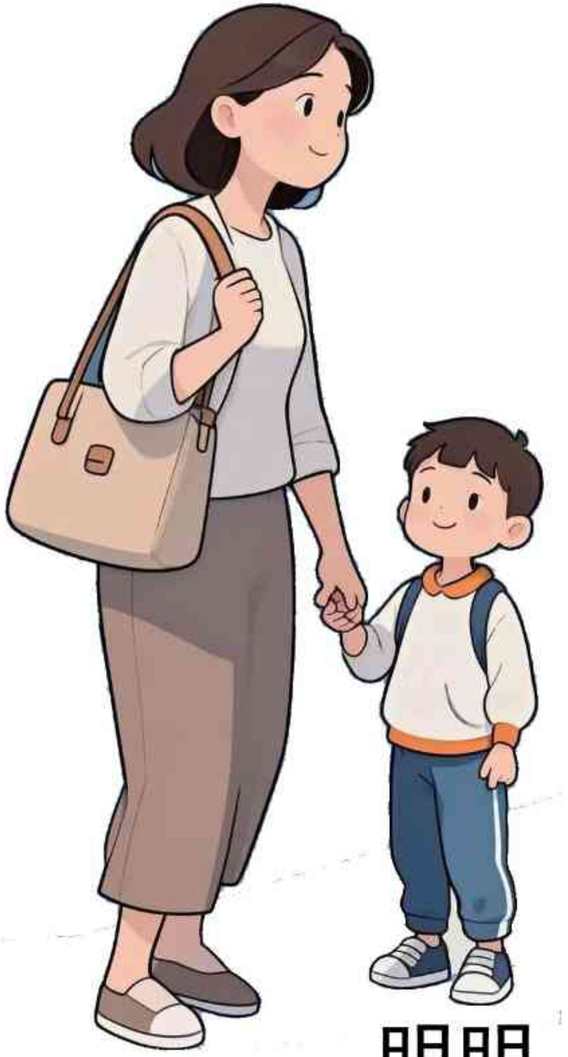

明明

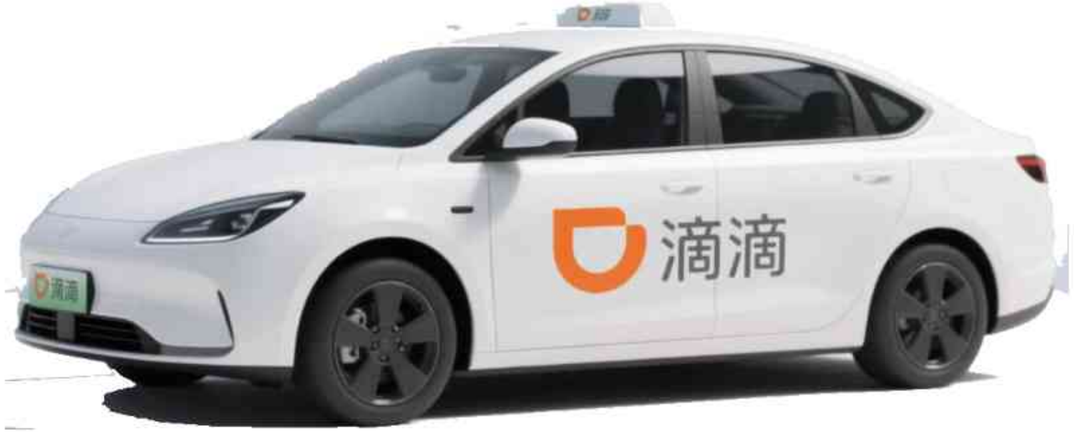

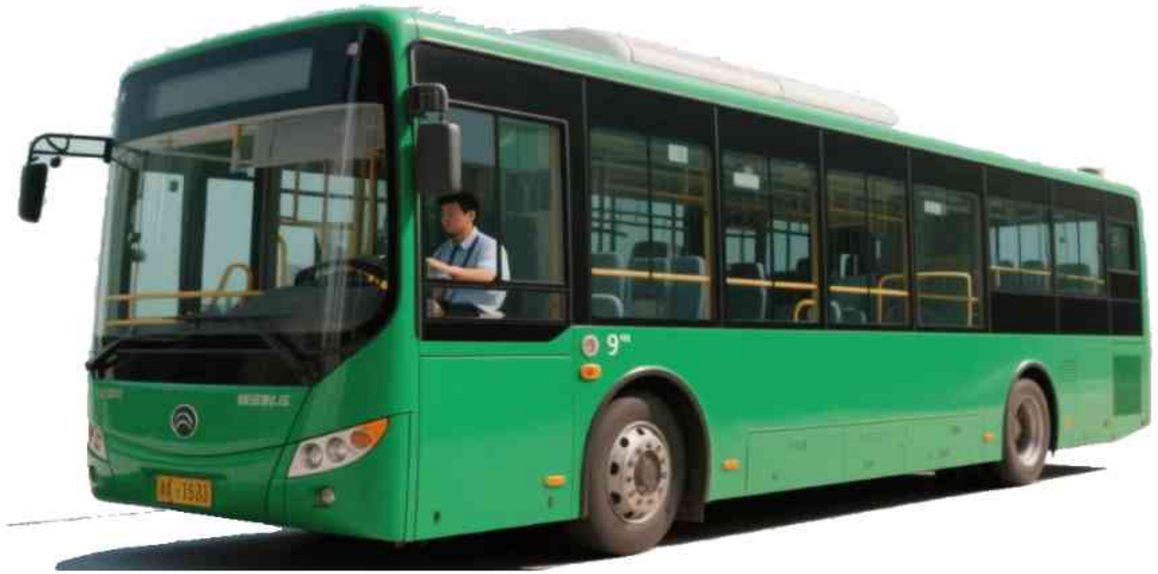

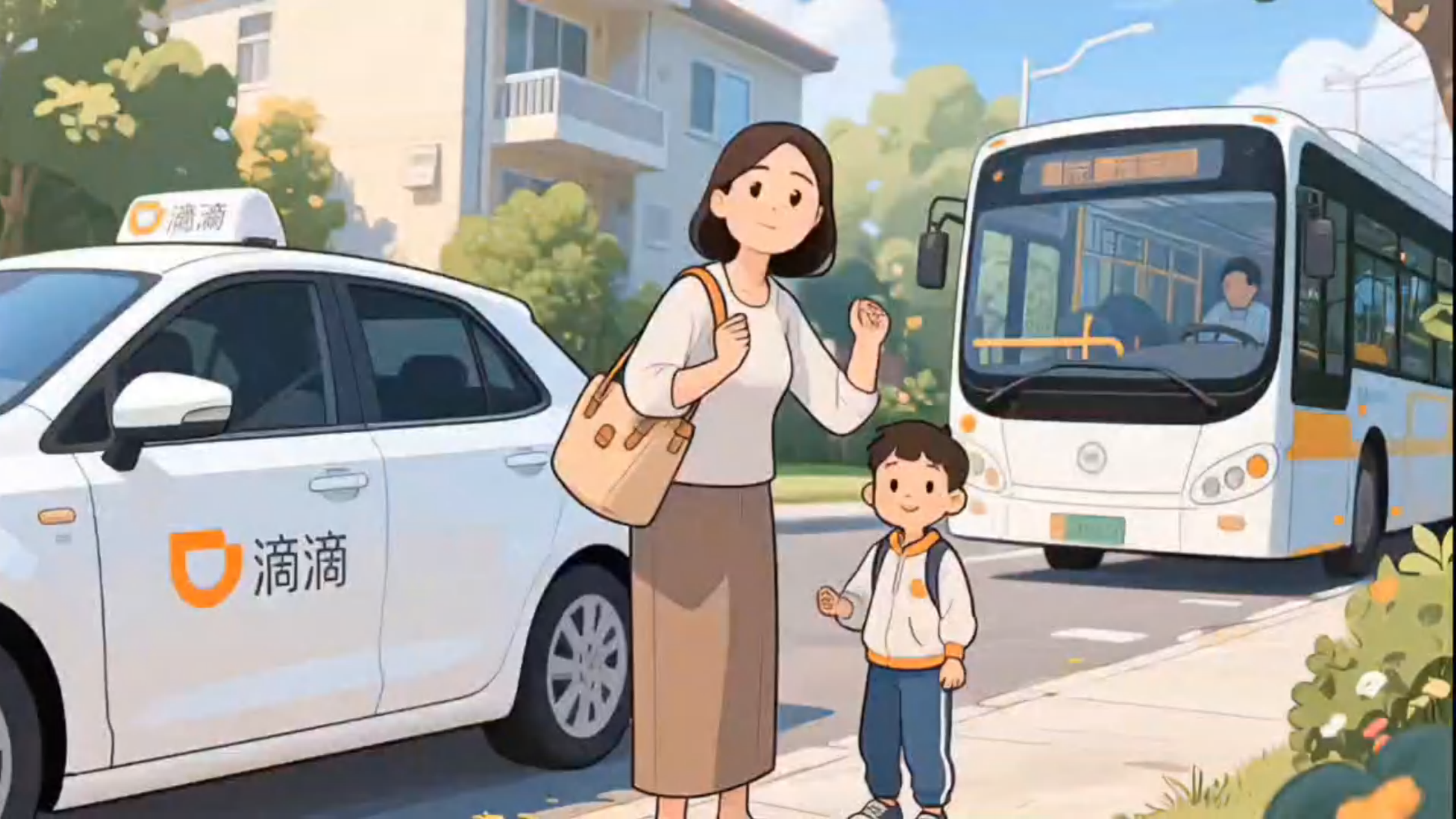
滴滴
滴滴

任务一：说大小

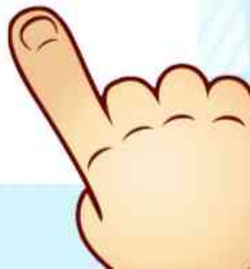

乘坐哪种车比较省钱？

任务一：说大小

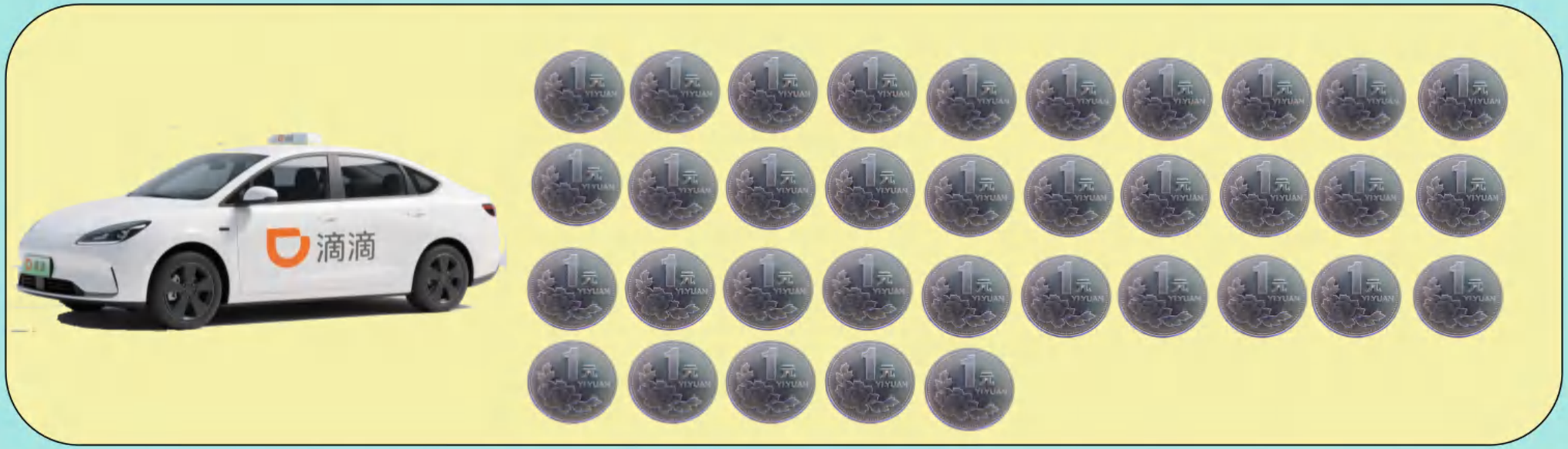

大

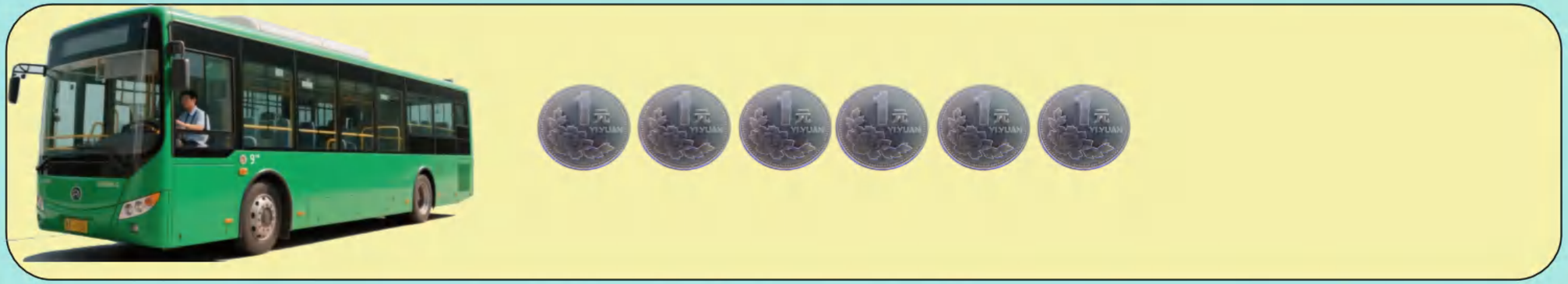

35

小

6

任务一：说大小

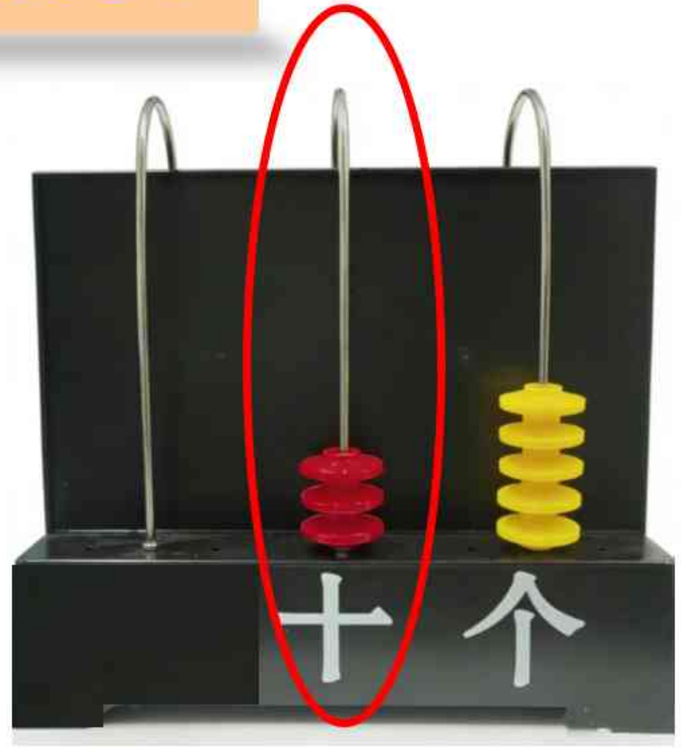

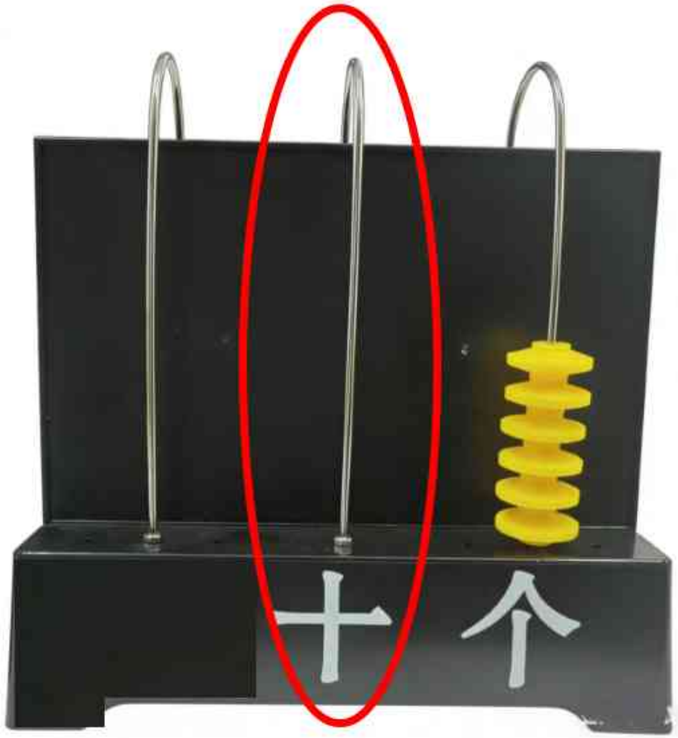

35 > 6

任务一：说大小

乘坐 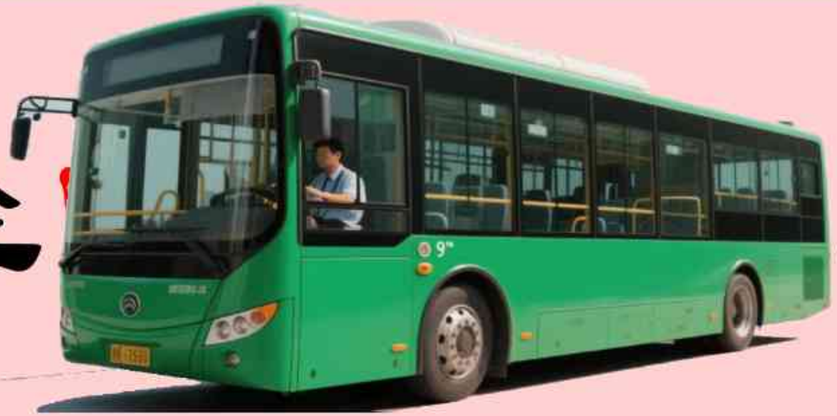 比较省钱。

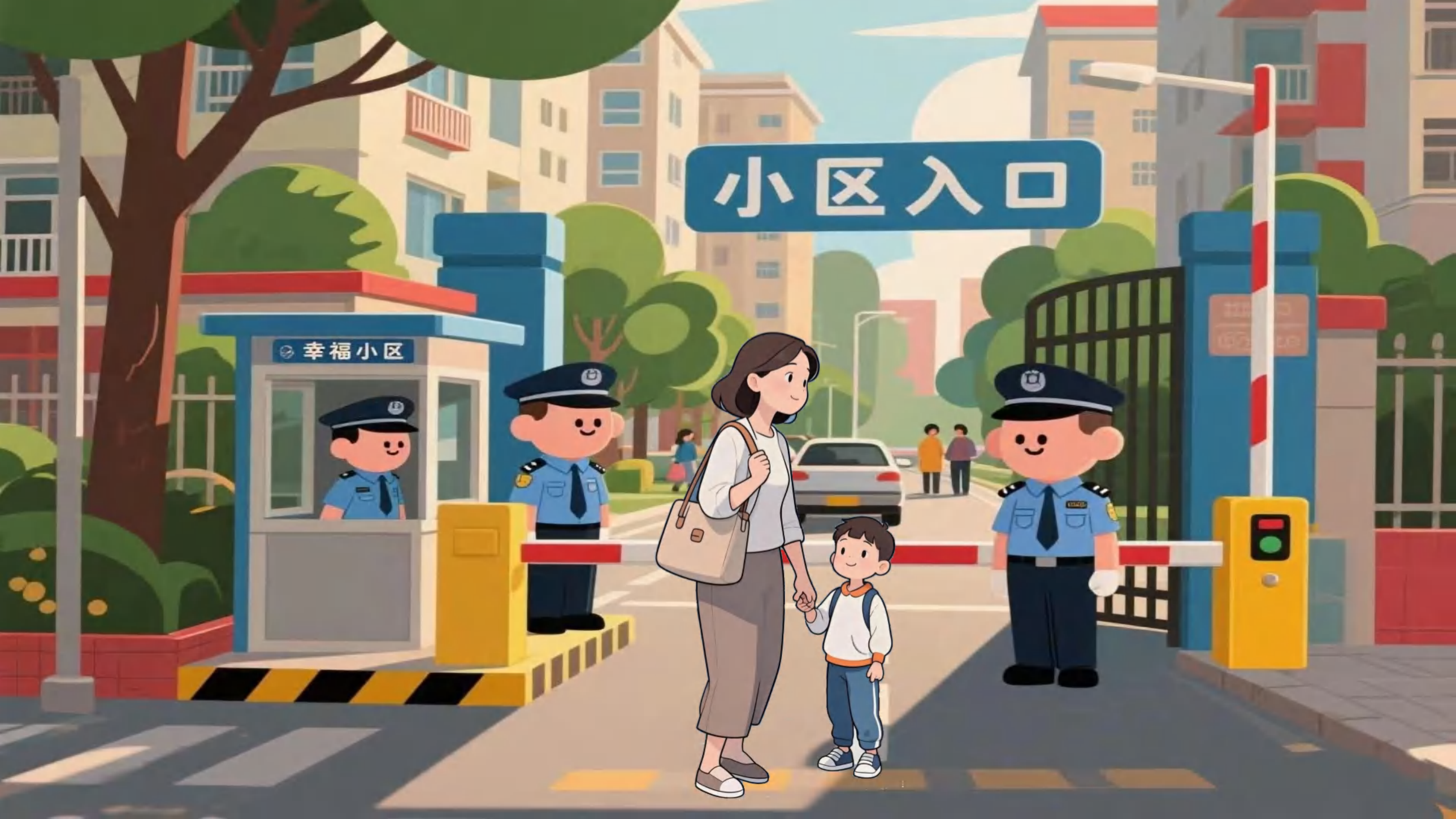
小区入口

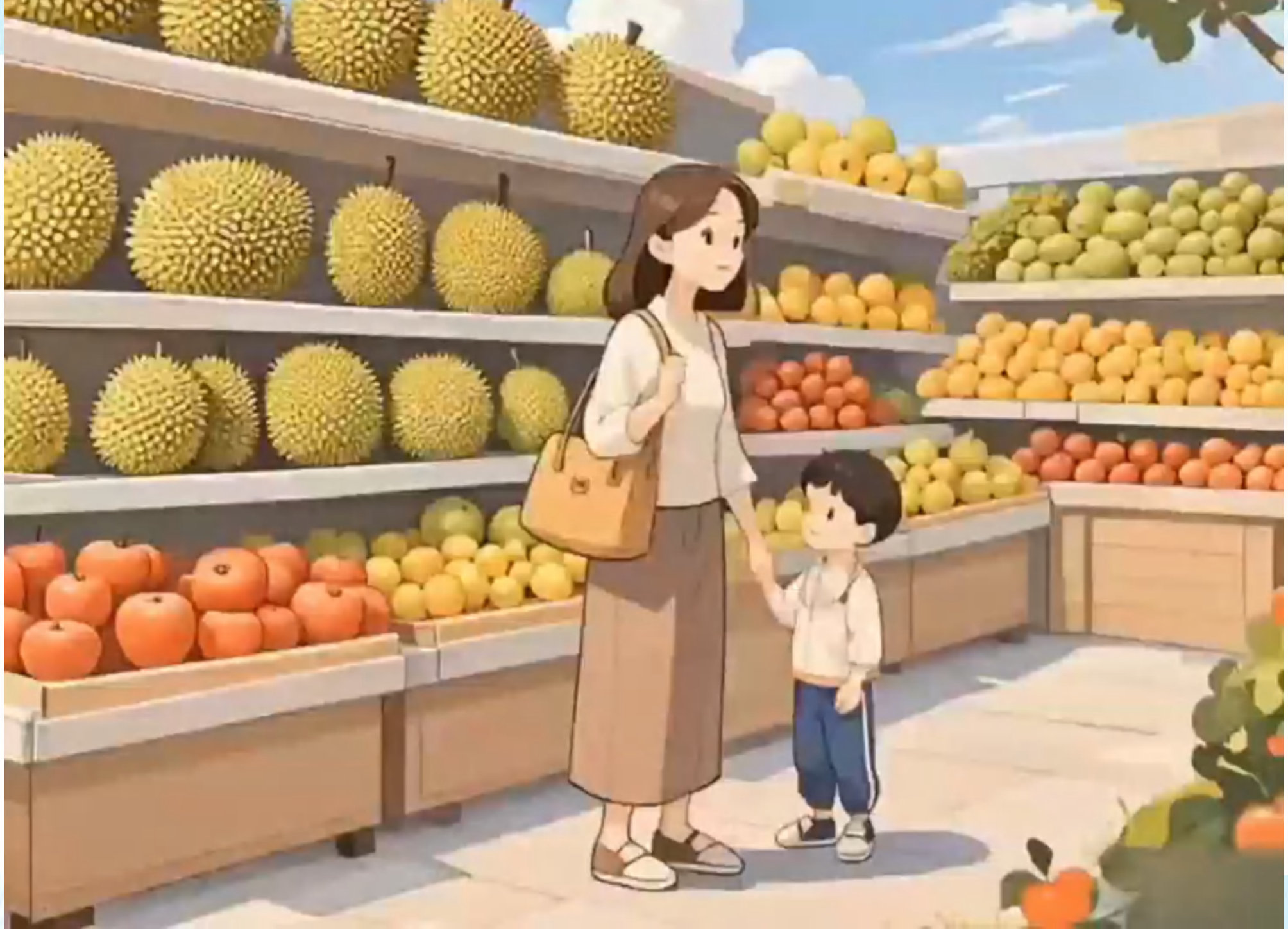

幸福小区

任务二：拨大小

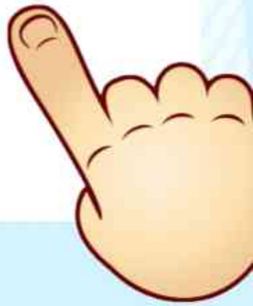

哪种水果贵，哪种水果便宜？

任务二：拨大小

动作操作：

1.

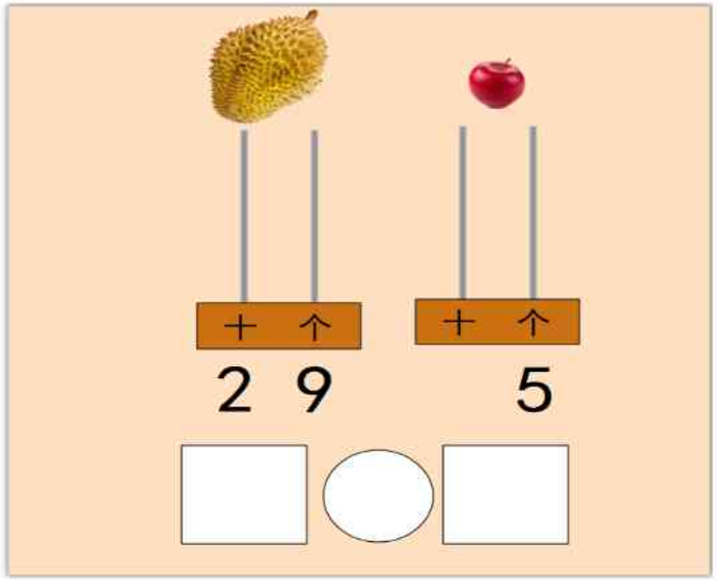

同桌合作，用计数器拨出29和5；
2.

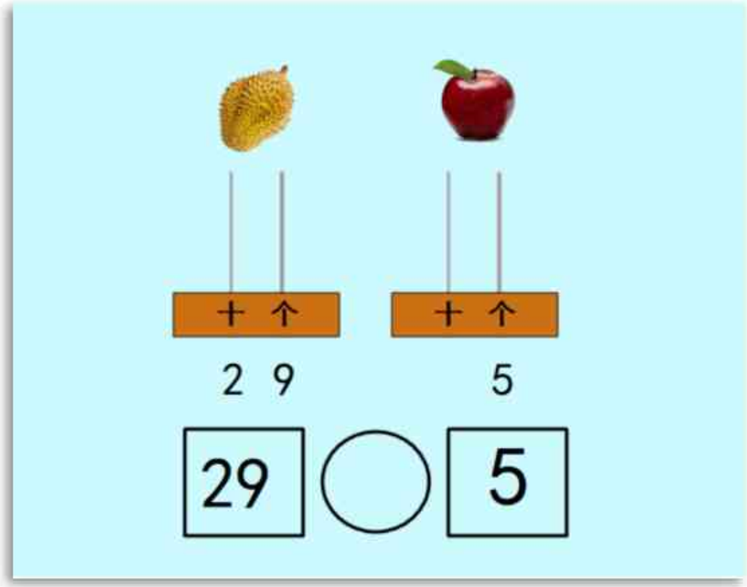

比较两个计数器上的数；
3.

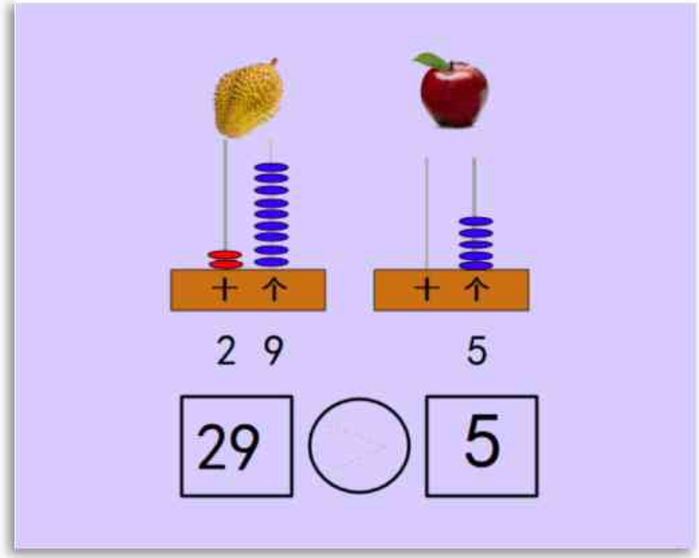

完成学习单。

任务二：拨大小

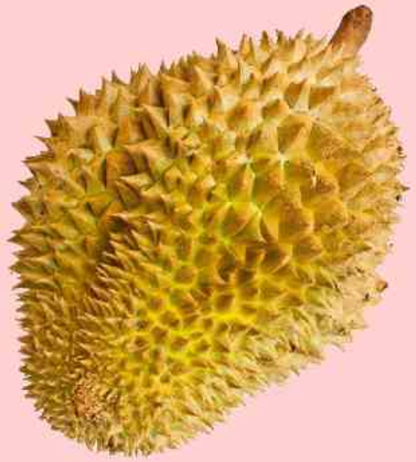

贵，

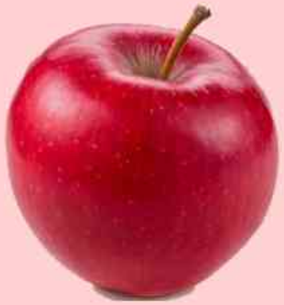

便宜。

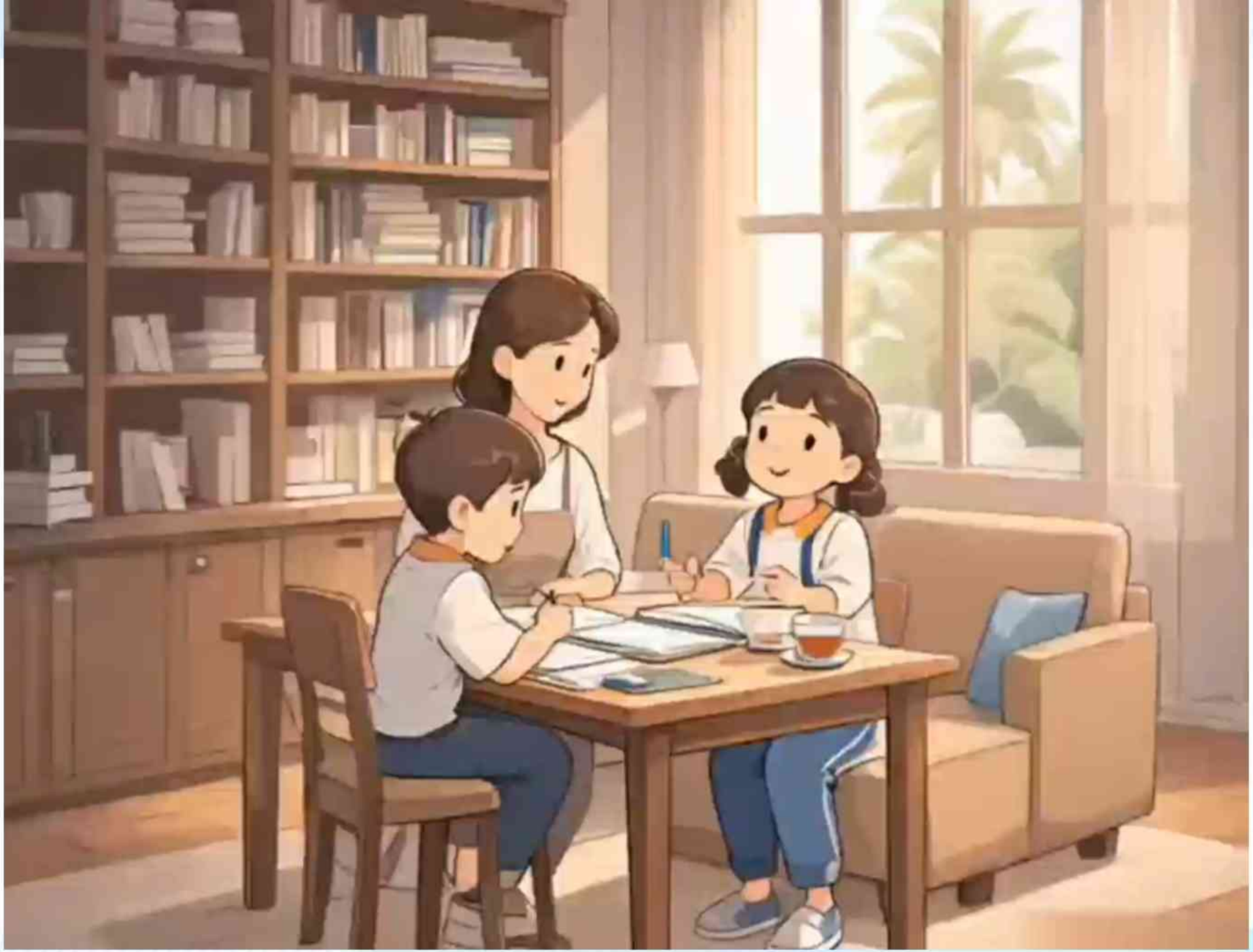

任务三：比大小

在 ◯ 里填上“>”或“<”，并说说理由。

20 ◯ 9　　44 ◯ 8

6 ◯ 11　　3 ◯ 36

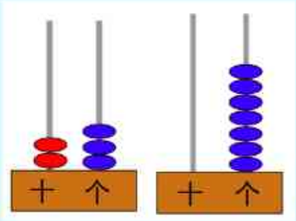

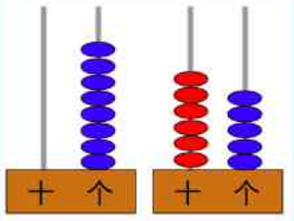

在 ◯ 里填上数和“>”或“<”。

□ ◯ □　　□ ◯ □

比一比，再填空。

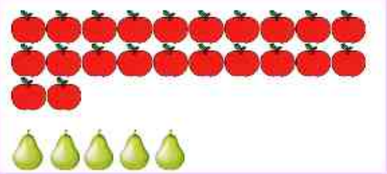

22 ◯ 5

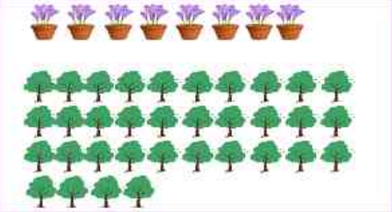

8 ◯ 34

生活应用

比较年龄

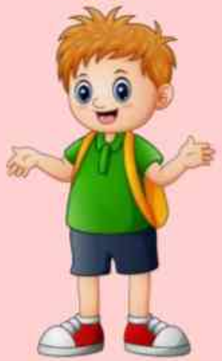

东东　12岁

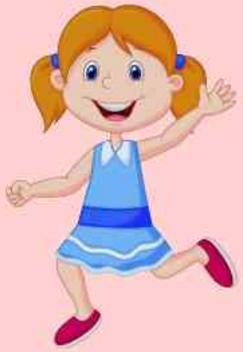

丽丽　7岁

生活应用

比较成绩

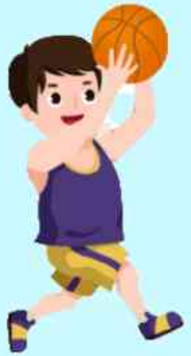

天天投球 6个

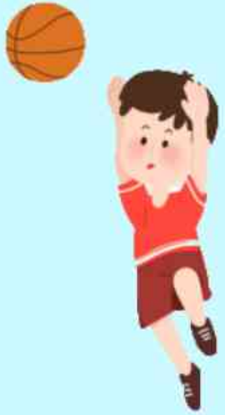

乐乐投球 45个

课后作业

1.

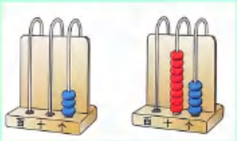

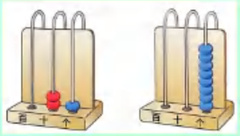

在 ◯ 里填上“>”或“<”，并说说理由。

□ ◯ □　　□ ◯ □

2. 在 ◯ 里填上“>”或“<”。

20 ◯ 9　　44 ◯ 8

6 ◯ 11　　3 ◯ 36

1.

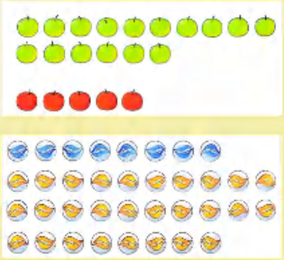

数一数，比一比。

□ ◯ □

□ ◯ □

2.

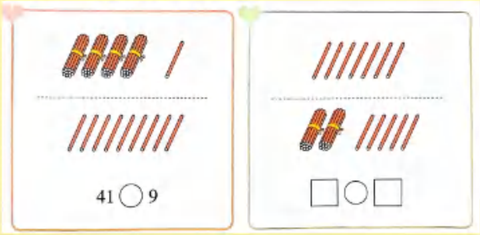

比一比，再填空。

1. 比一比

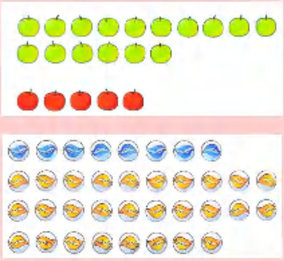

16 ◯ 5

8 ◯ 28

2. 比一比，再填空。

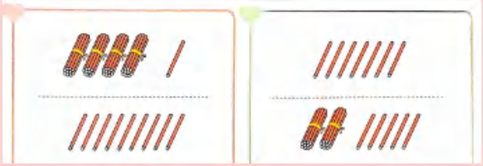

41 ◯ 9　　7 ◯ 25

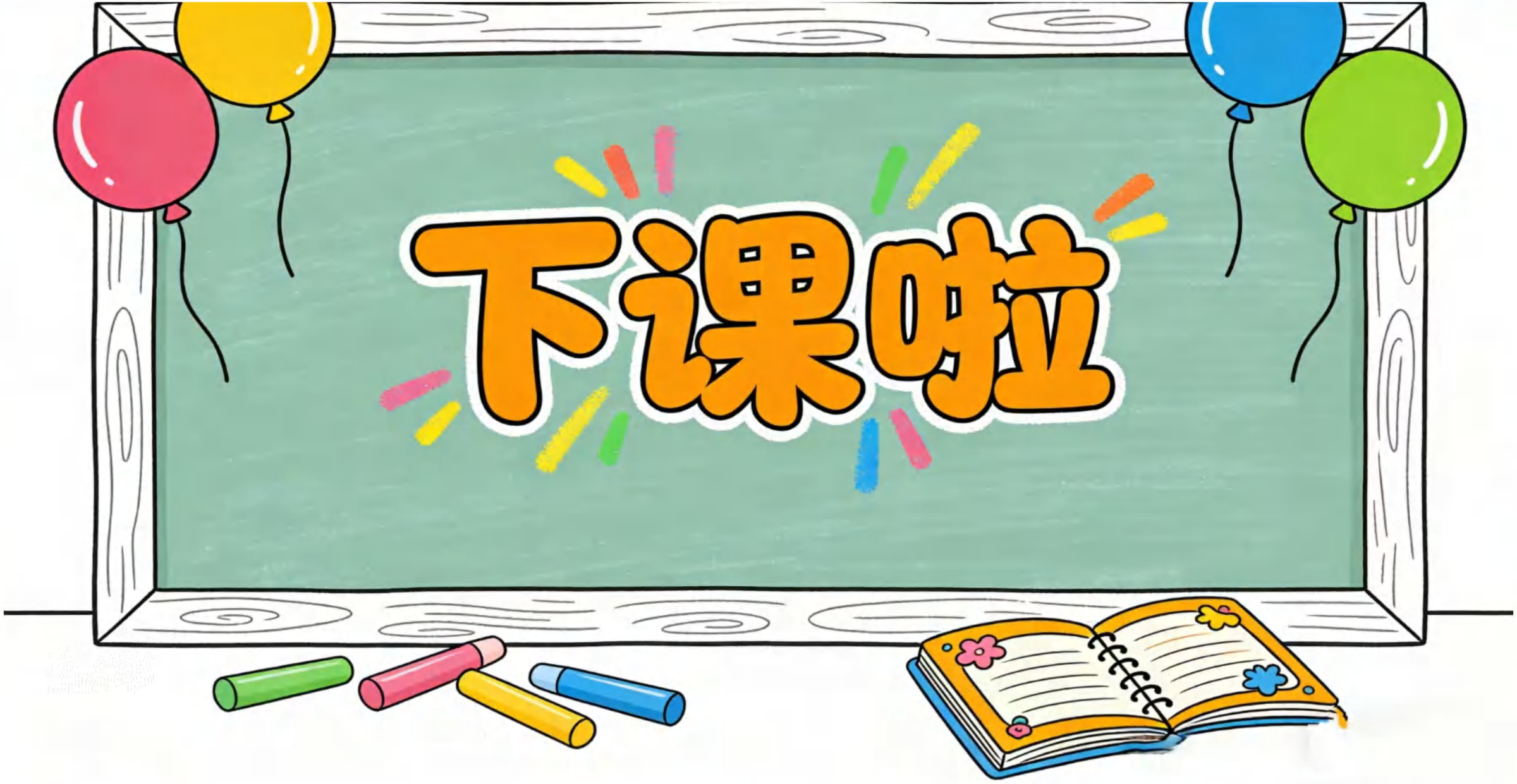
下课啦